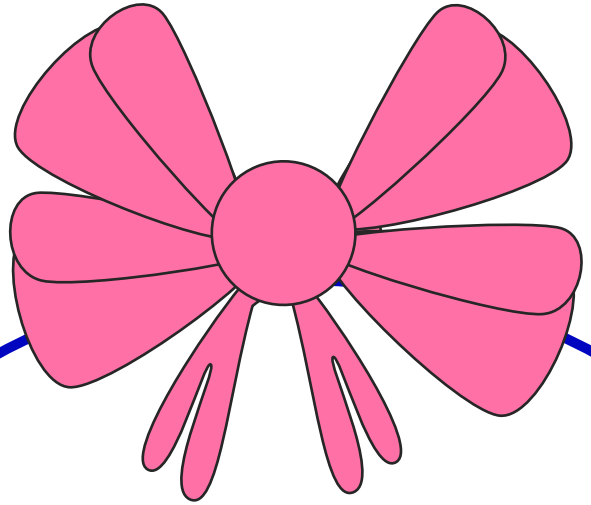

ACTIVIDAD NAVIDEÑA

Reconocimiento de figuras geométricas básicas.
¡Cuenta, colorea y crea tu propia escena!

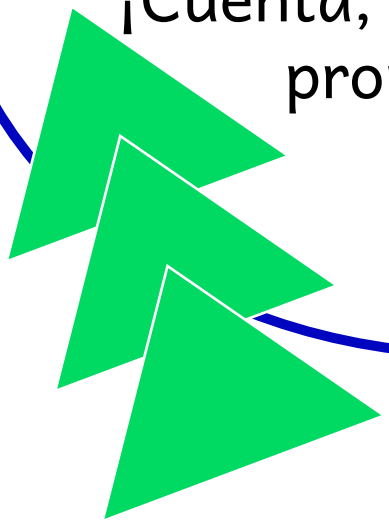

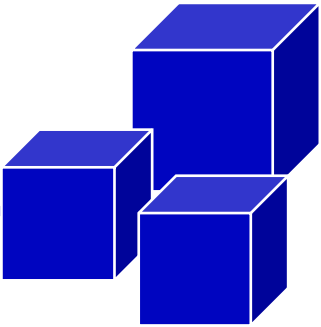

©Perky Learning

CONTENIDO

1

FIGURAS GEOMÉTRICAS INCLUIDAS EN LA ACTIVIDAD.

1 página con las 10 figuras geométricas incluidas en esta divertida actividad navideña.

2

RECONOCIMIENTO DE FIGURAS GEOMÉTRICAS BÁSICAS.

4 páginas, donde los peques tendrán que contestar las preguntas de acuerdo a la imagen.

3

RECONOCIMIENTO DE FIGURAS GEOMÉTRICAS BÁSICAS. HOJA DE RESPUESTAS.

2 páginas con las respuestas de la actividad. Cada figura tiene un color asignado, por lo que recomendamos imprimir estas páginas a color ☺

4

FIGURAS GEOMÉTRICAS PARA RECREAR LAS IMÁGENES DE LA ACTIVIDAD.

8 páginas que incluyen las figuras geométricas que forman las imágenes de la actividad, con las cuales los niños podrán recrear las escenas o crear una nueva mezclando todas las figuras.

©Perky Learning

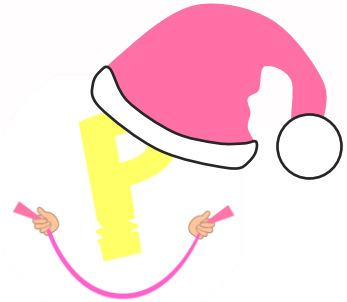

¡GRACIAS POR ELEGIRNOS!

¡Esperamos que los niños aprendan y se diviertan con esta creativa actividad navideña! ☺

Si necesitas cualquier información no dudes en contactar con nosotros, estaremos encantados de ayudarte.

¡Que pases un bonito día!

Becca xx

FIGURAS GEOMÉTRICAS INCLUIDAS EN LA ACTIVIDAD

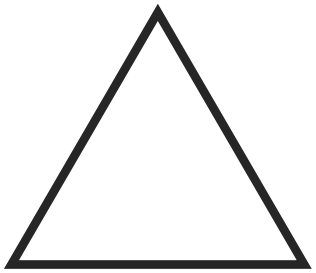

TRIÁNGULO

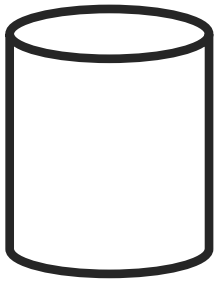

CILINDRO

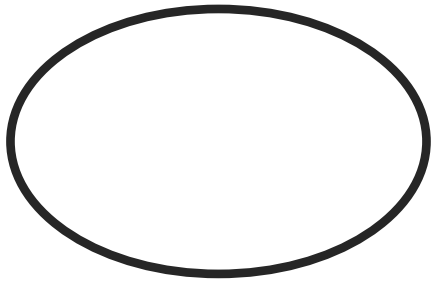

ÓVALO

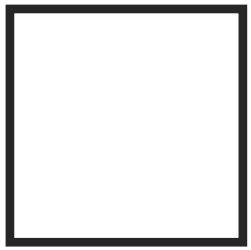

CUADRADO

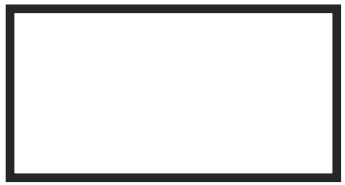

RECTÁNGULO

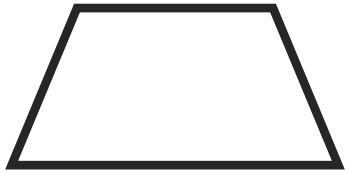

TRAPECIO

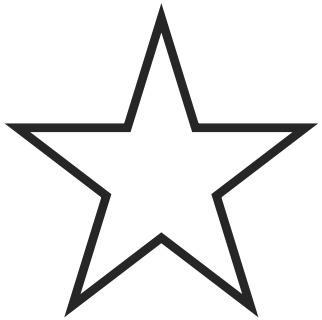

ESTRELLA

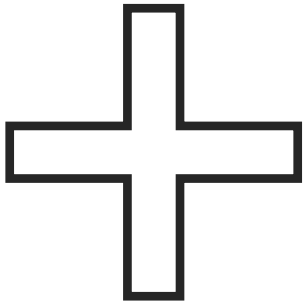

CRUZ

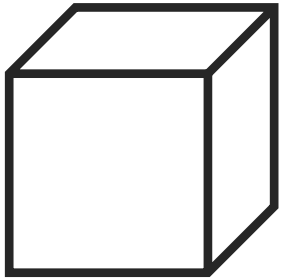

CUBO

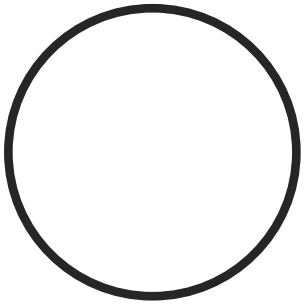

CÍRCULO

©Perky Learning

Nombre: _____

1

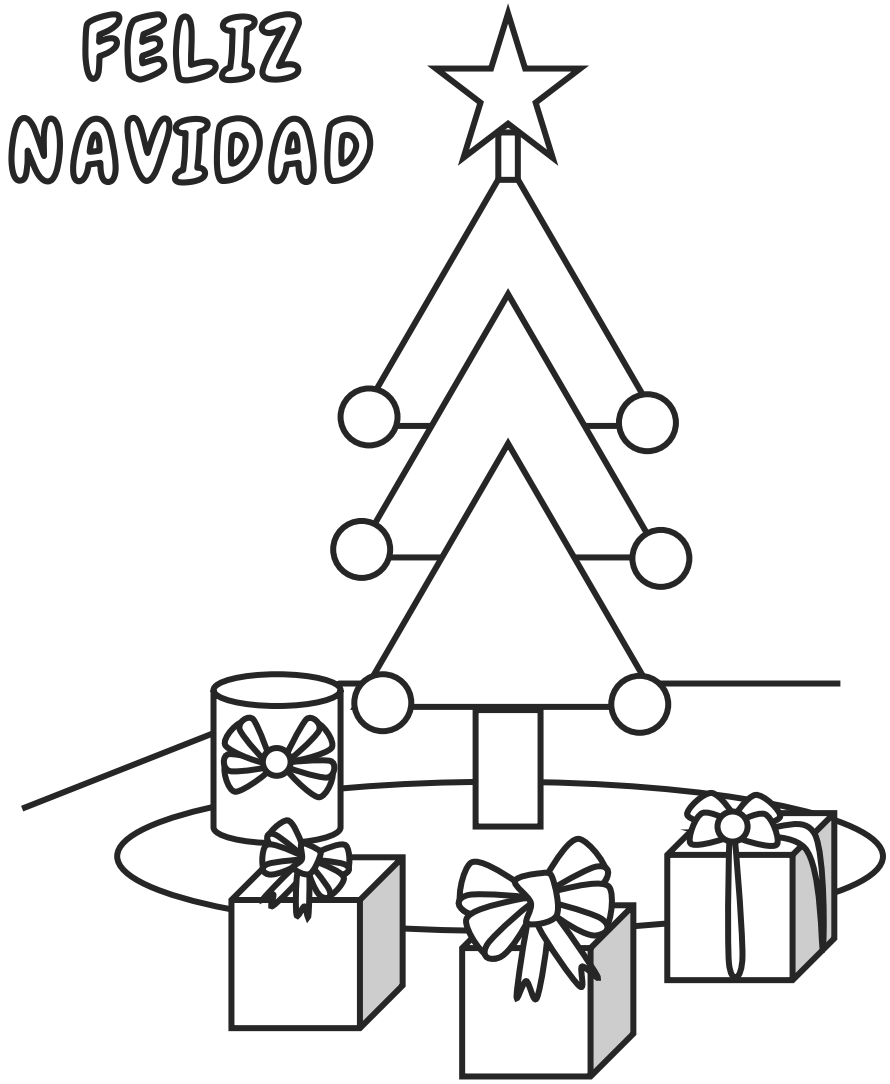

MIRA LA IMAGEN Y ENCIERRA EN UN CÍRCULO LA RESPUESTA CORRECTA.

- ¿Cuántos triángulos ves en la imagen?

  5 2 3 4

- ¿Cuántos círculos ves en la imagen?

  6 8 7 5

- ¿Cuántas estrellas ves en la imagen?

  2 3 1 0

- ¿Cuántos cubos ves en la imagen?

  1 7 4 3

- ¿Cuántos cilindros ves en la imagen?

  0 4 1 2

- ¿Cuántos rectángulos ves en la imagen?

  3 5 1 2

- ¿Cuántos óvalos ves en la imagen?

  1 8 3 6

©Perky Learning

Nombre: _____

②

FELIZ NAVIDAD

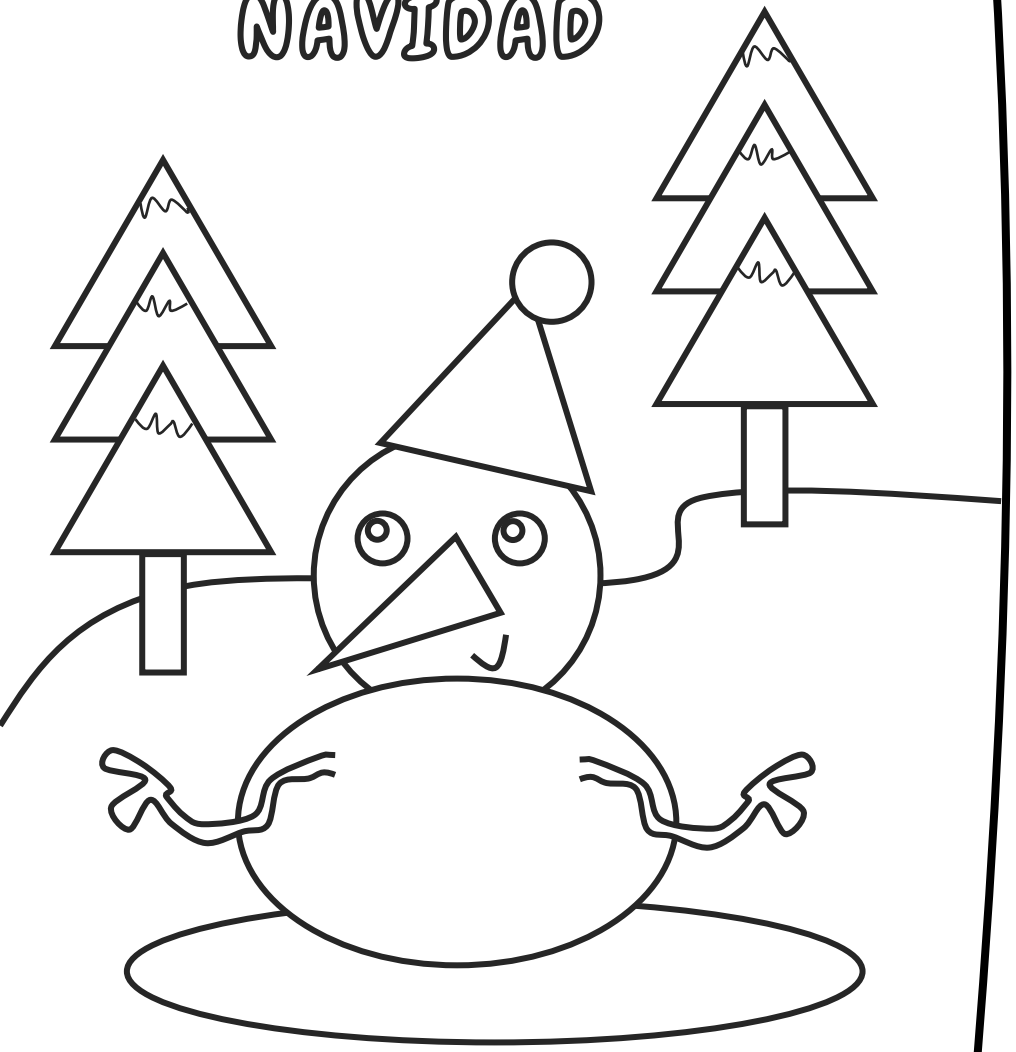

MIRA LA IMAGEN Y ENCIERRA EN UN CÍRCULO LA RESPUESTA CORRECTA.

- ¿Cuántos triángulos ves en la imagen?

  4 7 8 5

- ¿Cuántos círculos ves en la imagen?

  6 4 5 3

- ¿Cuántos óvalos ves en la imagen?

  3 9 6 2

- ¿Cuántos rectángulos ves en la imagen?

  7 2 0 1

©Perky Learning

Nombre: _____

③

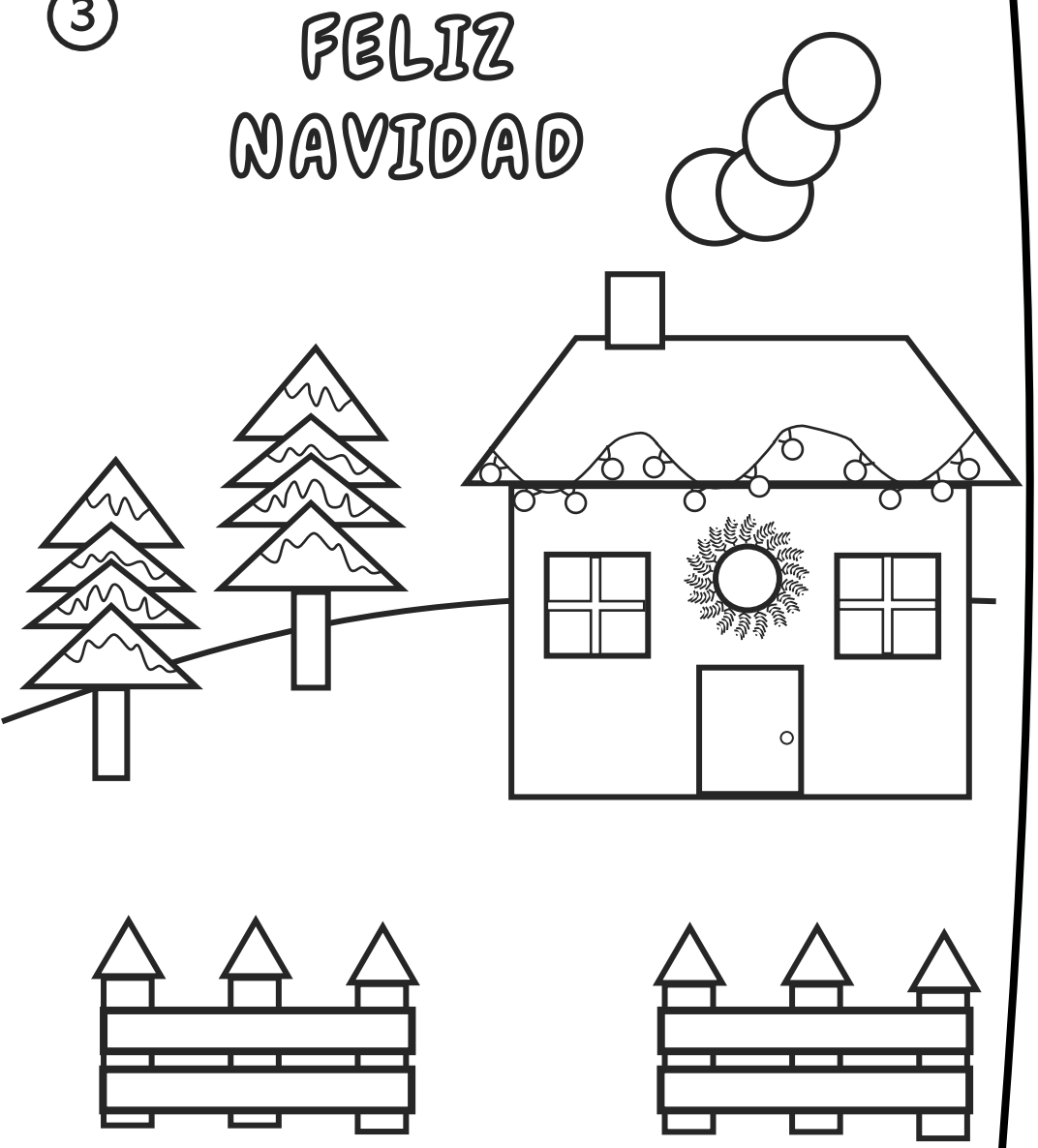

MIRA LA IMAGEN Y ENCIERRA EN UN CÍRCULO LA RESPUESTA CORRECTA.

- ¿Cuántos triángulos ves en la imagen?

  15 8 14 6

- ¿Cuántos círculos ves en la imagen?

  10 18 6 12

- ¿Cuántas cruces ves en la imagen?

  4 1 2 7

- ¿Cuántos rectángulos ves en la imagen?

  14 15 8 11

- ¿Cuántos trapecios ves en la imagen?

  0 5 1 7

- ¿Cuántos cuadrados ves en la imagen?

  4 6 2 10

©Perky Learning

Nombre: _____

4

FELIZ NAVIDAD

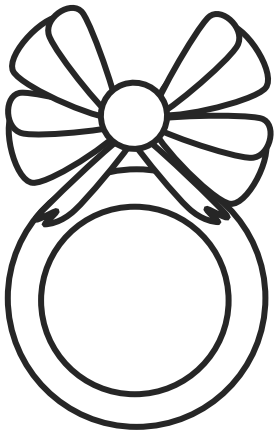

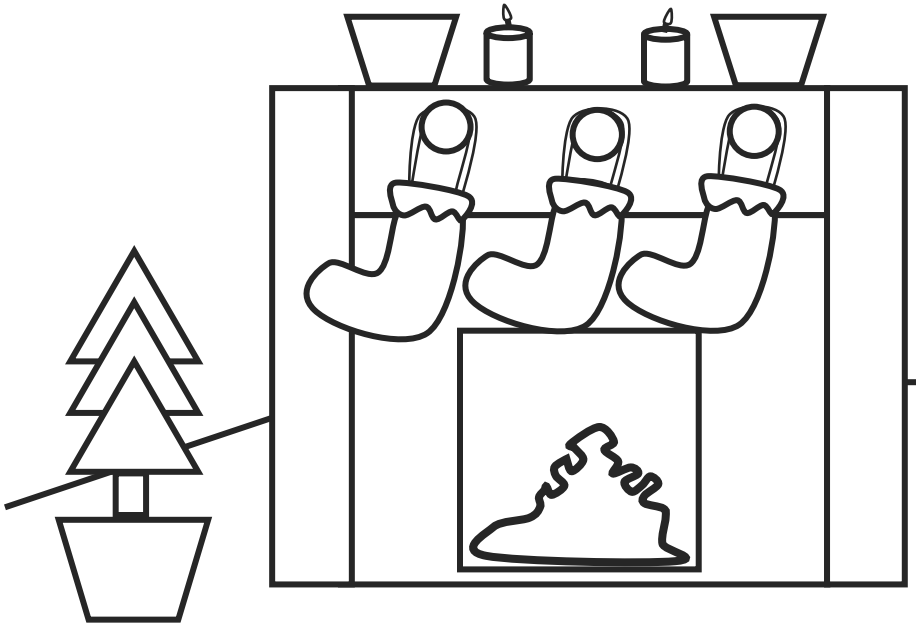

MIRA LA IMAGEN Y ENCIERRA EN UN CÍRCULO LA RESPUESTA CORRECTA.

- ¿Cuántos triángulos ves en la imagen?

  3 6 4 8

- ¿Cuántos círculos ves en la imagen?

  9 2 6 5

- ¿Cuántos trapecios ves en la imagen?

  9 0 2 3

- ¿Cuántos cilindros ves en la imagen?

  1 2 5 6

- ¿Cuántos rectángulos ves en la imagen?

  9 5 6 8

- ¿Cuántos cuadrados ves en la imagen?

  1 0 2 3

©Perky Learning

HOJA DE RESPUESTAS

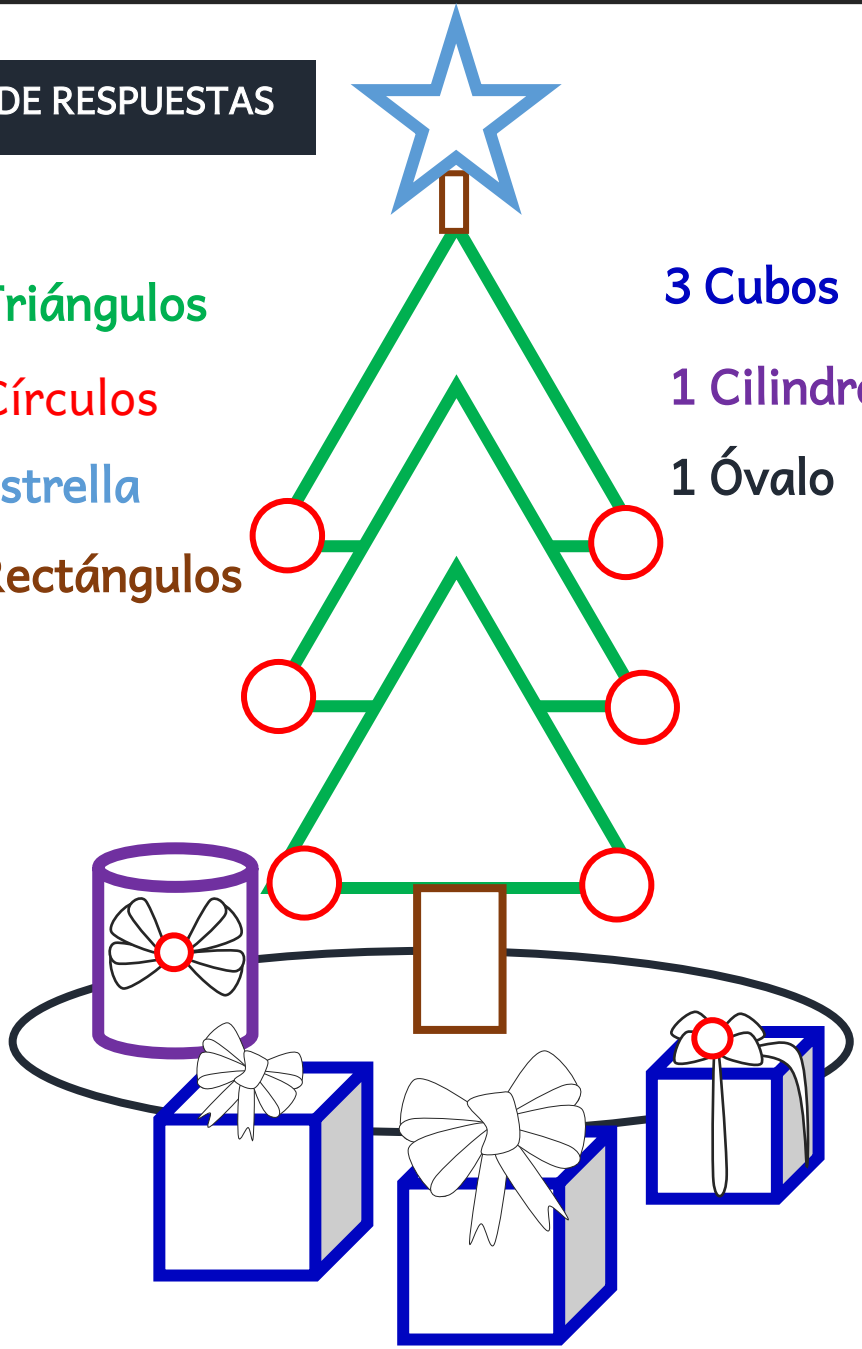

3 Triángulos

8 Círculos

1 Estrella

2 Rectángulos

3 Cubos

1 Cilindro

1 Óvalo

©Perky Learning

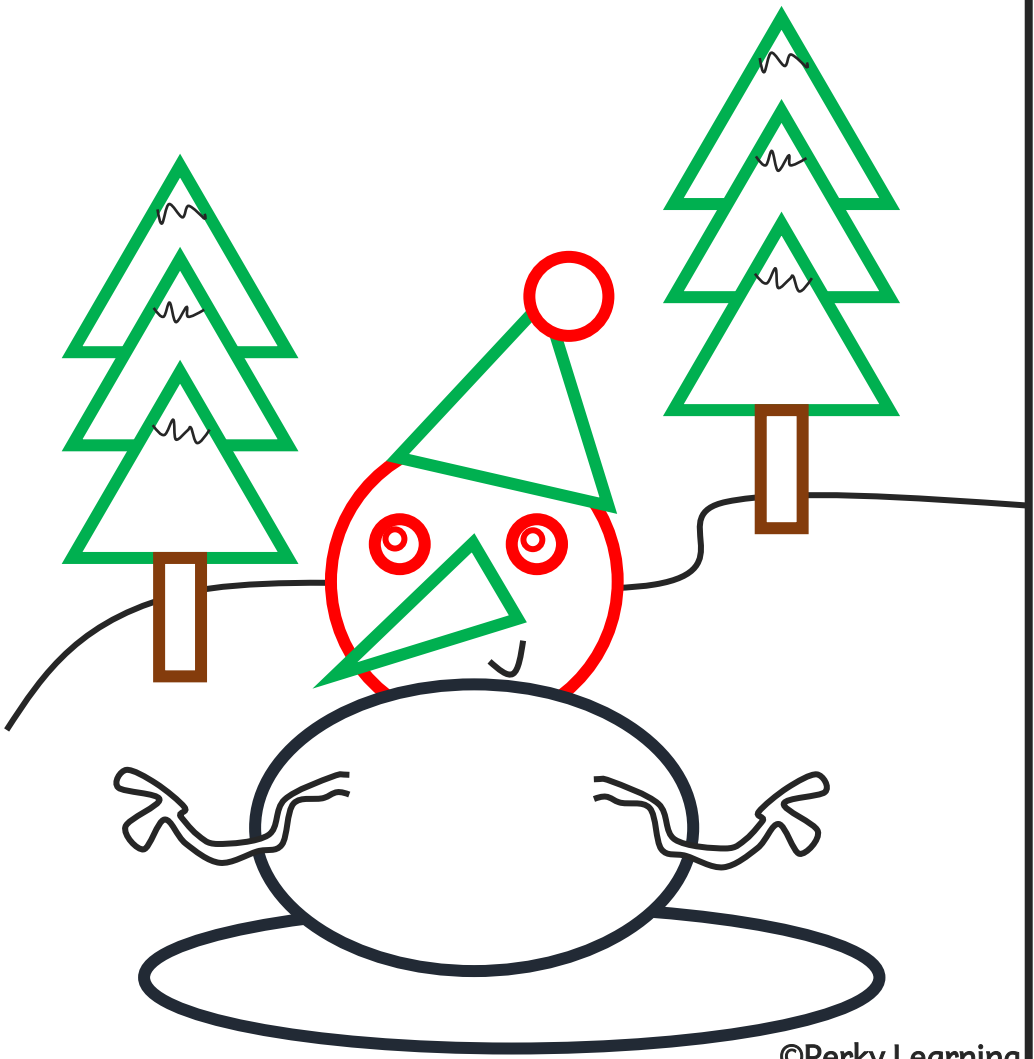

8 Triángulos

2 Óvalos

6 Círculos

2 Rectángulos

©Perky Learning

HOJA DE RESPUESTAS

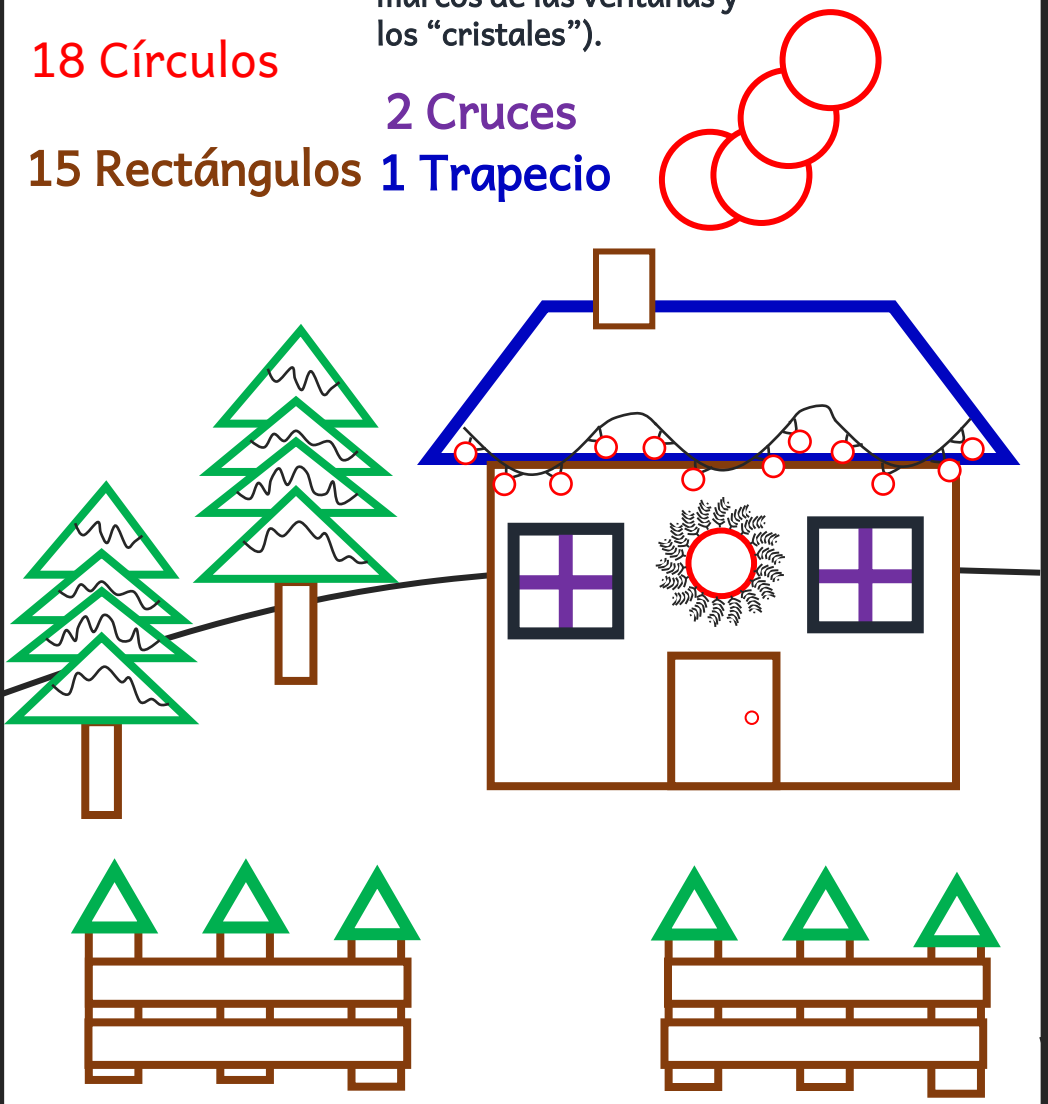

14 Triángulos

18 Círculos

15 Rectángulos

10 Cuadrados (los marcos de las ventanas y los “cristales”).

2 Cruces

1 Trapecio

©Perky Learning

3 Triángulos

6 Círculos

6 Rectángulos

1 Cuadrado

2 Cilindros

3 Trapecios

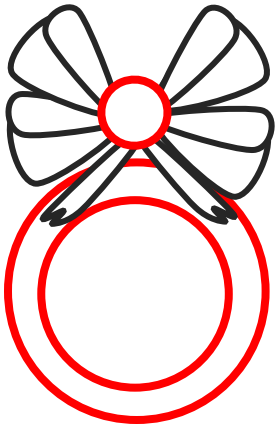

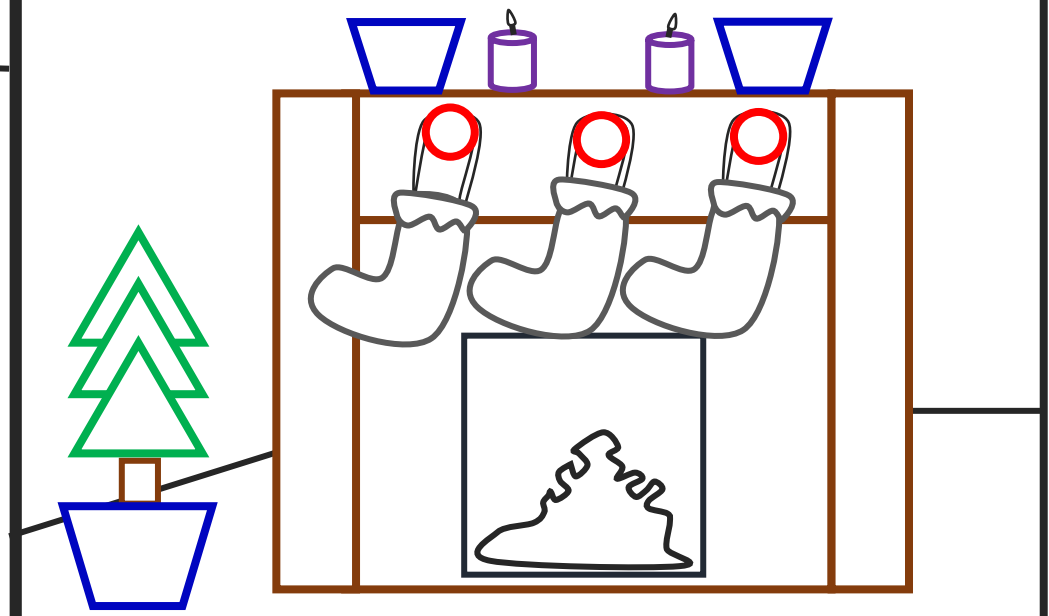

©Perky Learning

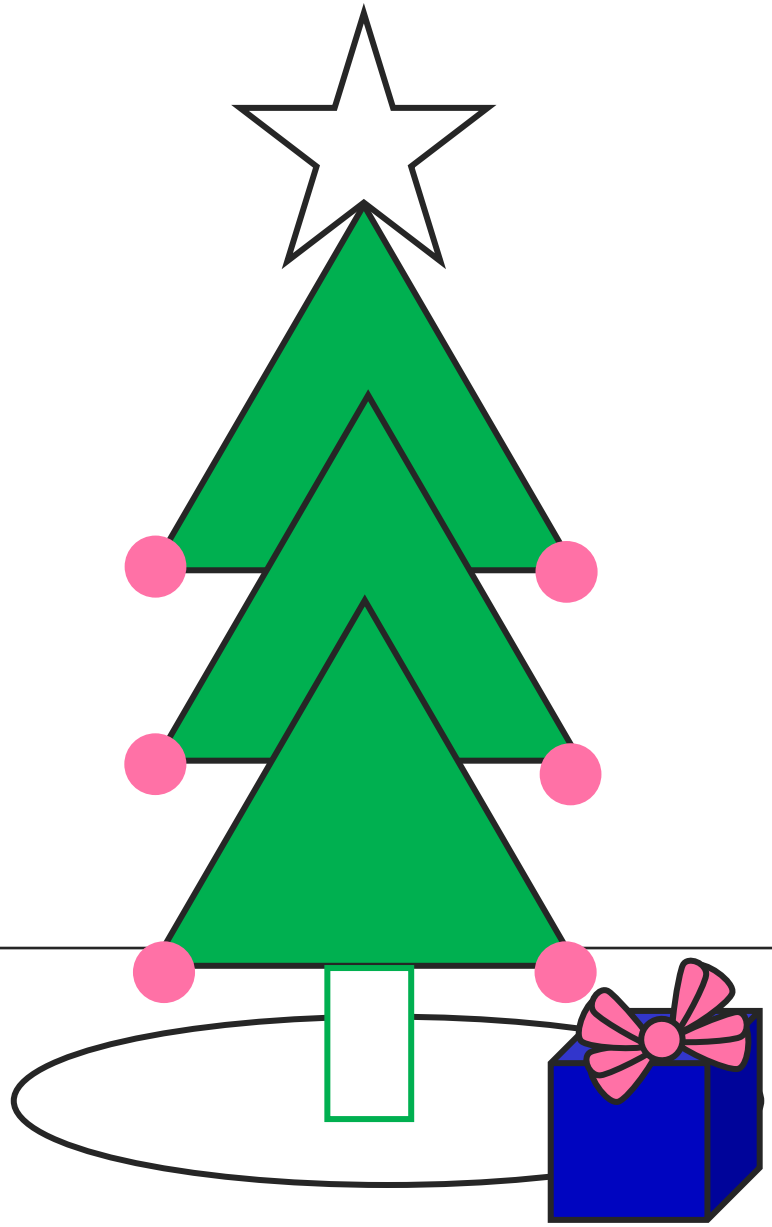

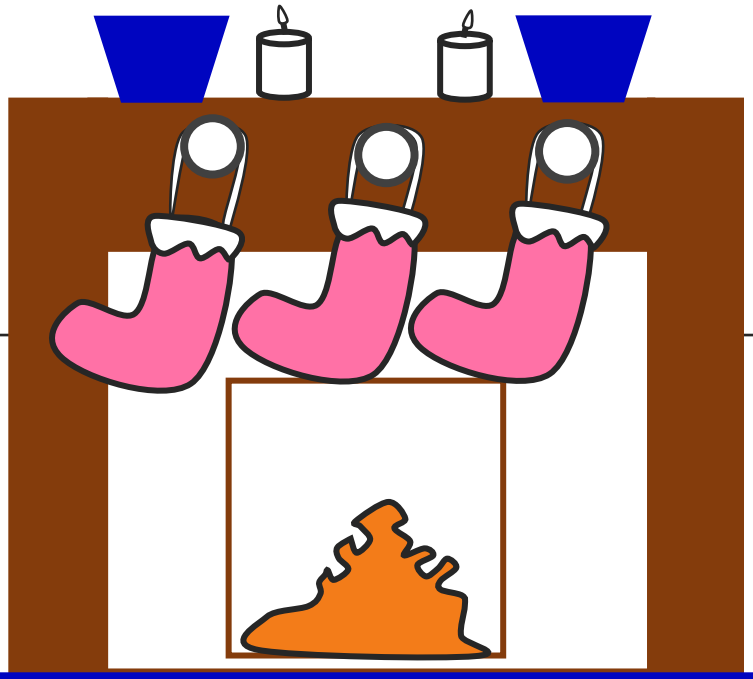

¡Ahora vamos a recrear las imágenes de la actividad o crear una nueva mezclando todas las figuras geométricas!

©Perky Learning

1

Recorta estas figuras y recrea la imagen número 1

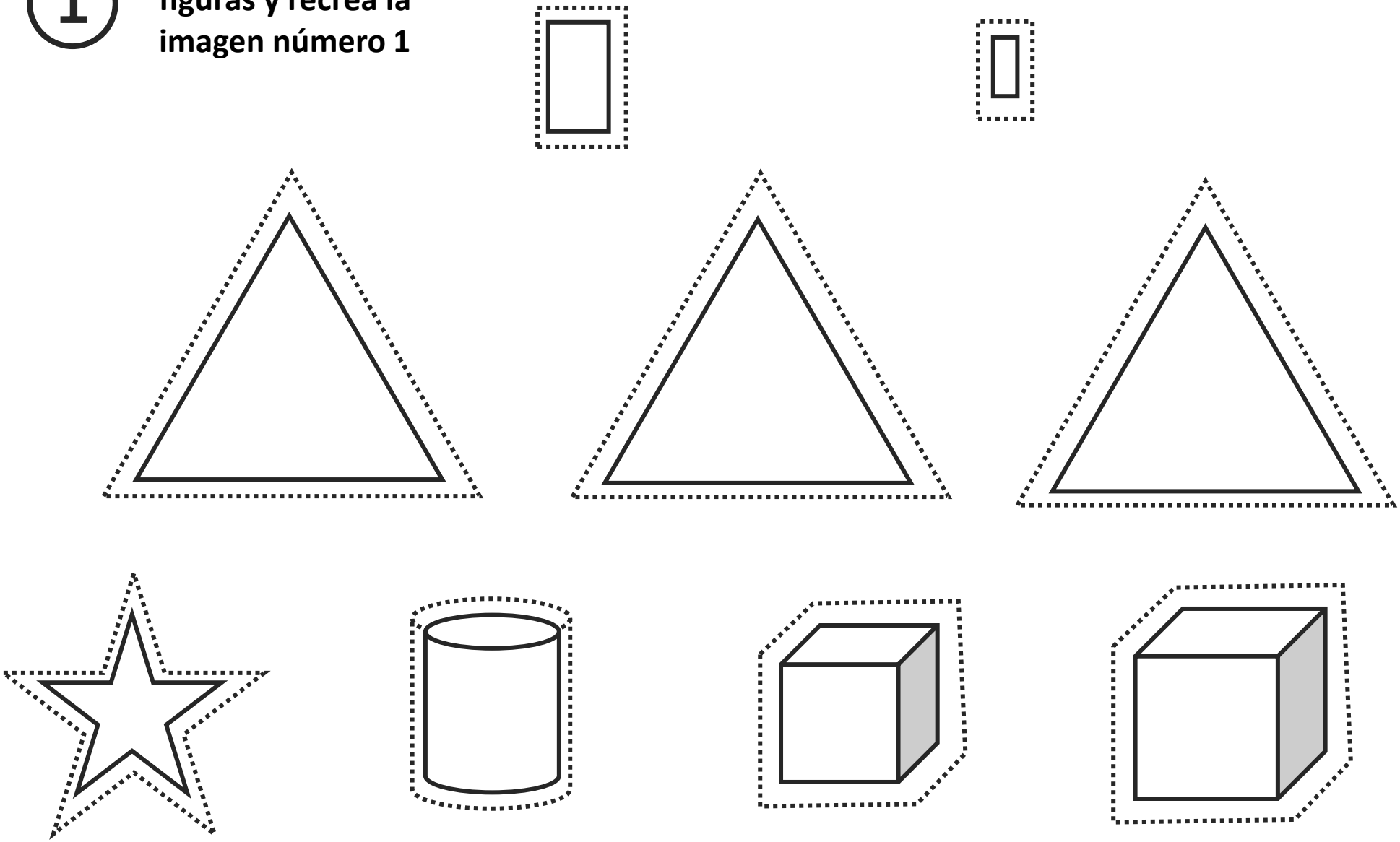

©Perky Learning

1

Recorta estas figuras y recrea la imagen número 1

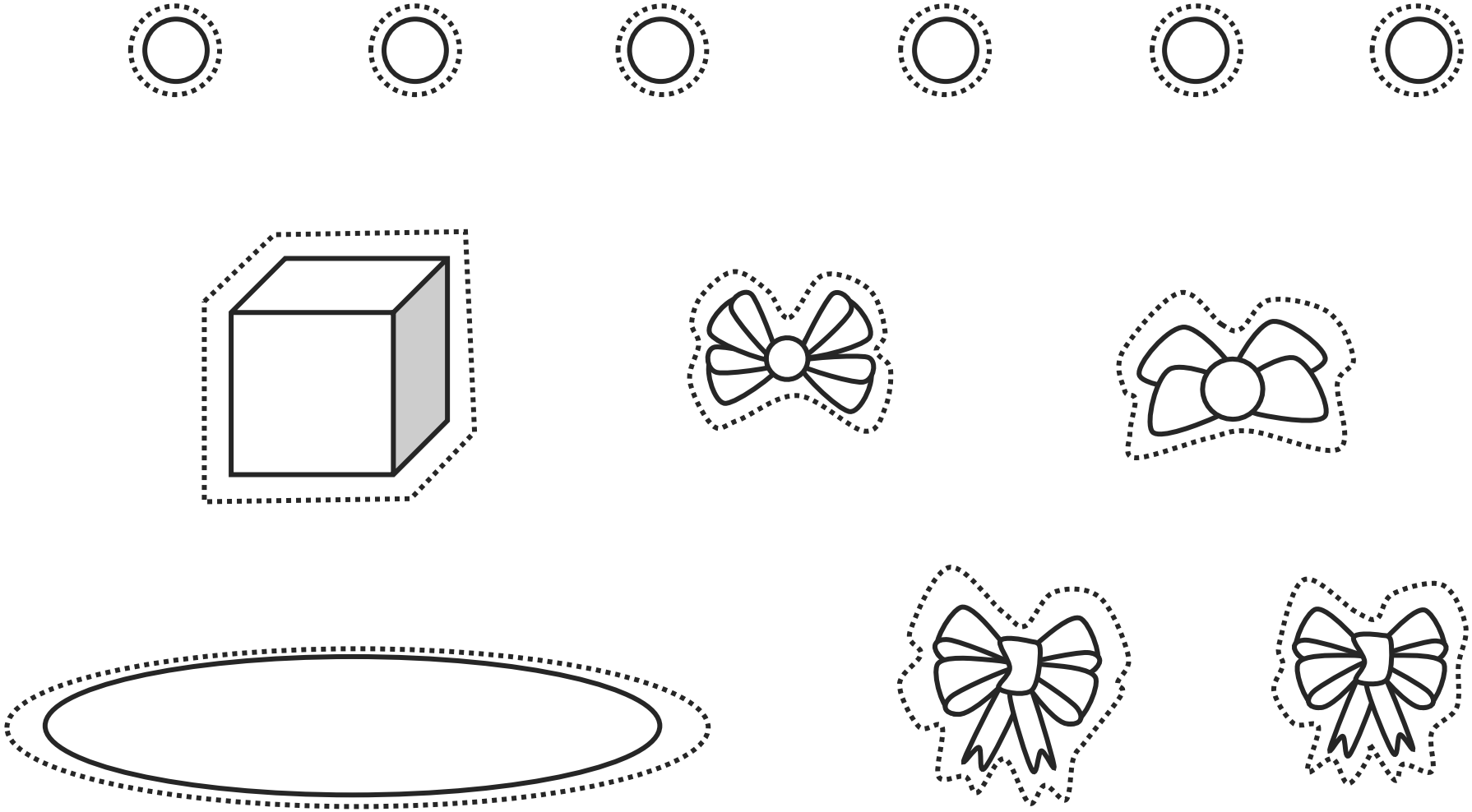

©Perky Learning

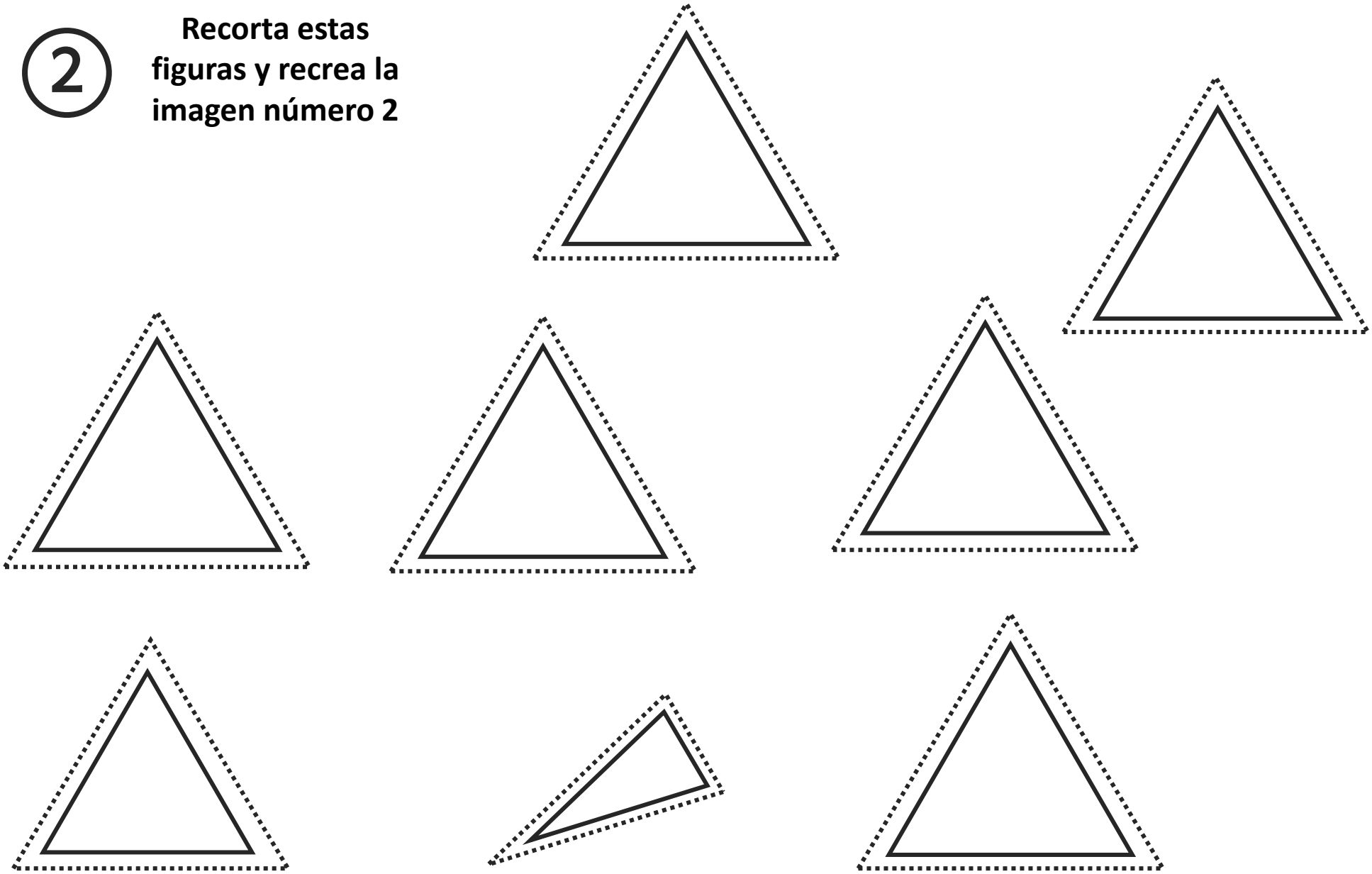

2

Recorta estas figuras y recrea la imagen número 2

©Perky Learning

2

Recorta estas figuras y recrea la imagen número 2

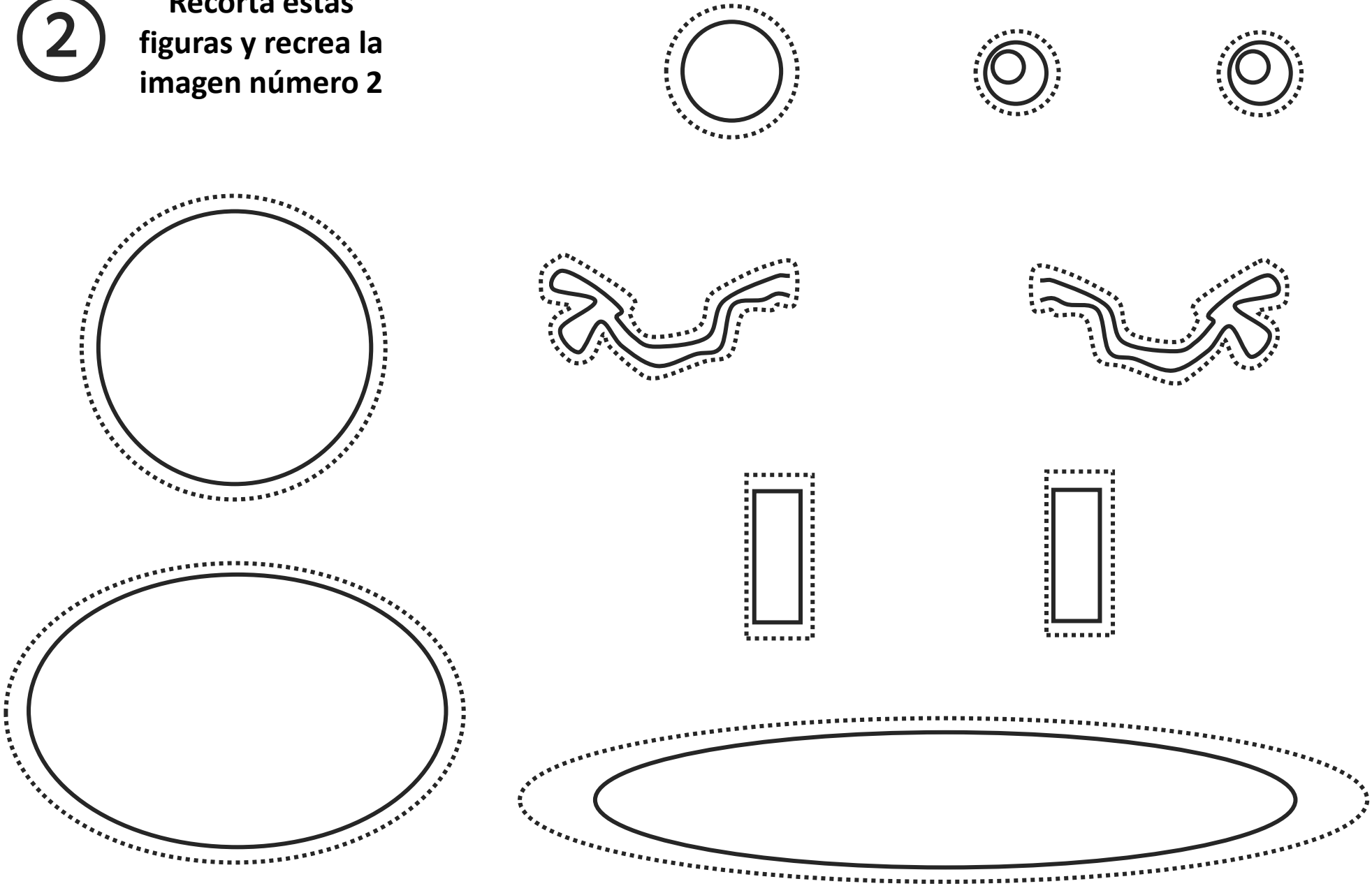

©Perky Learning

3

Recorta estas figuras y recrea la imagen número 3

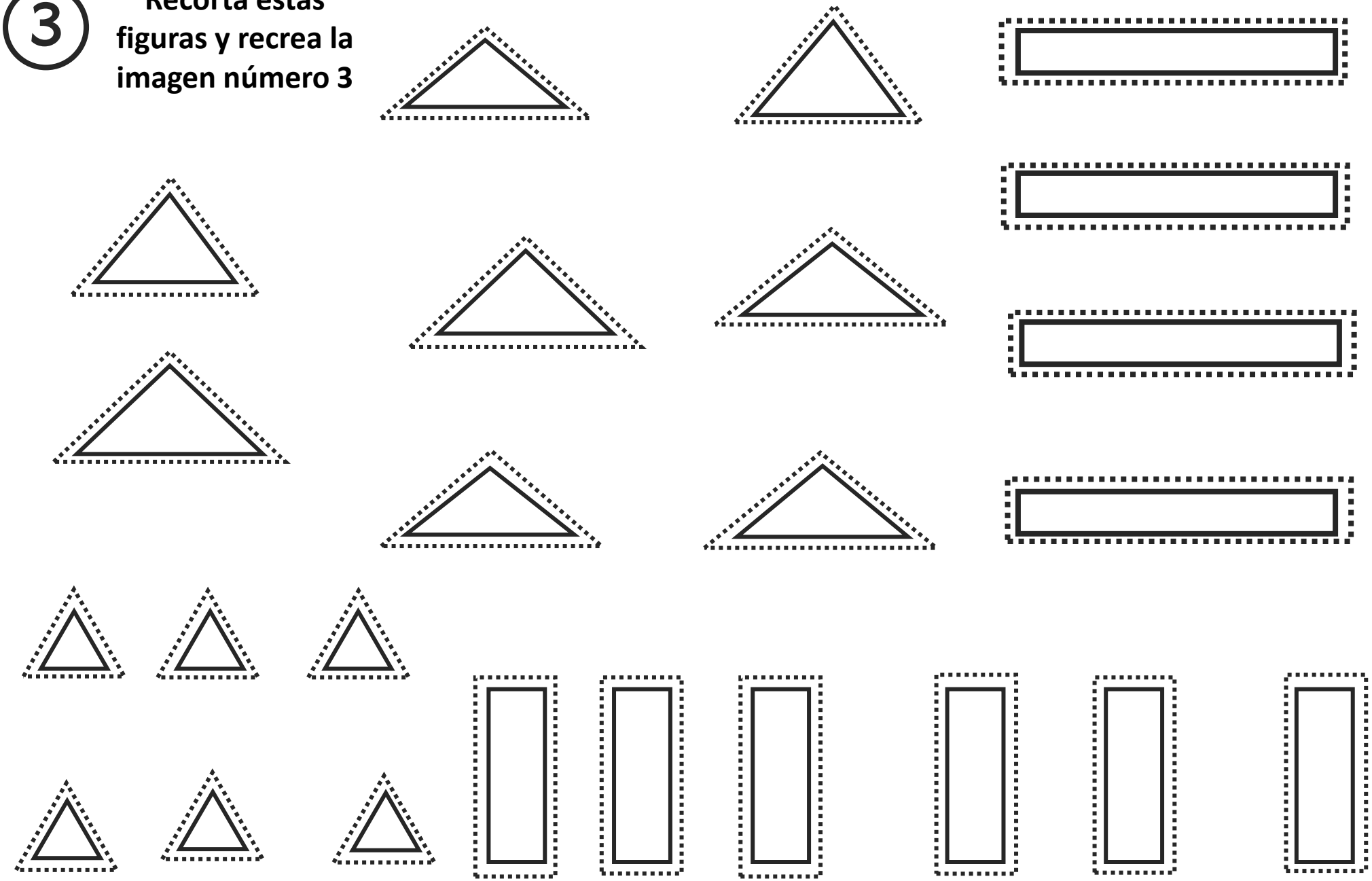

©Perky Learning

3

Recorta estas figuras y recrea la imagen número 3

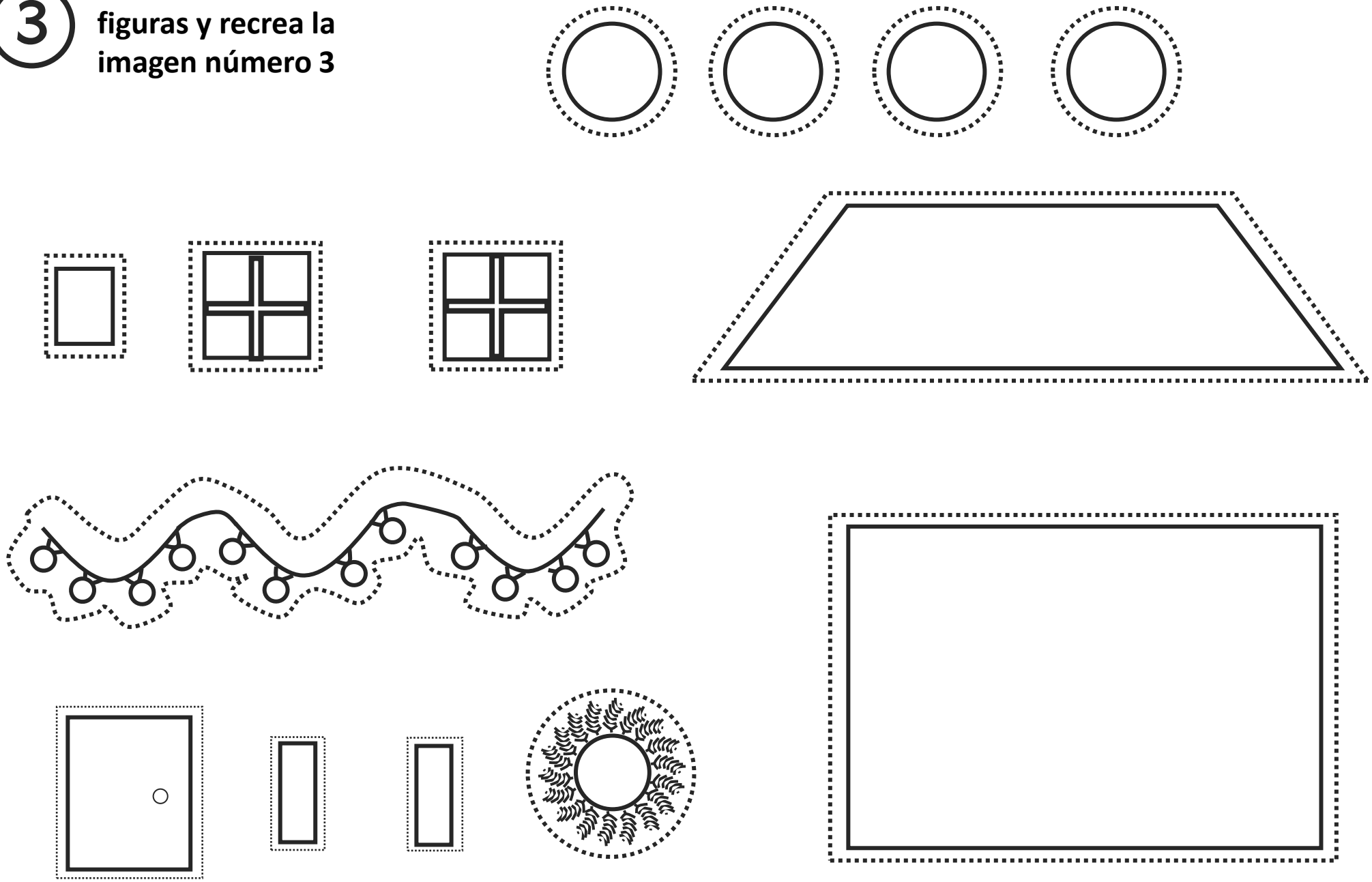

©Perky Learning

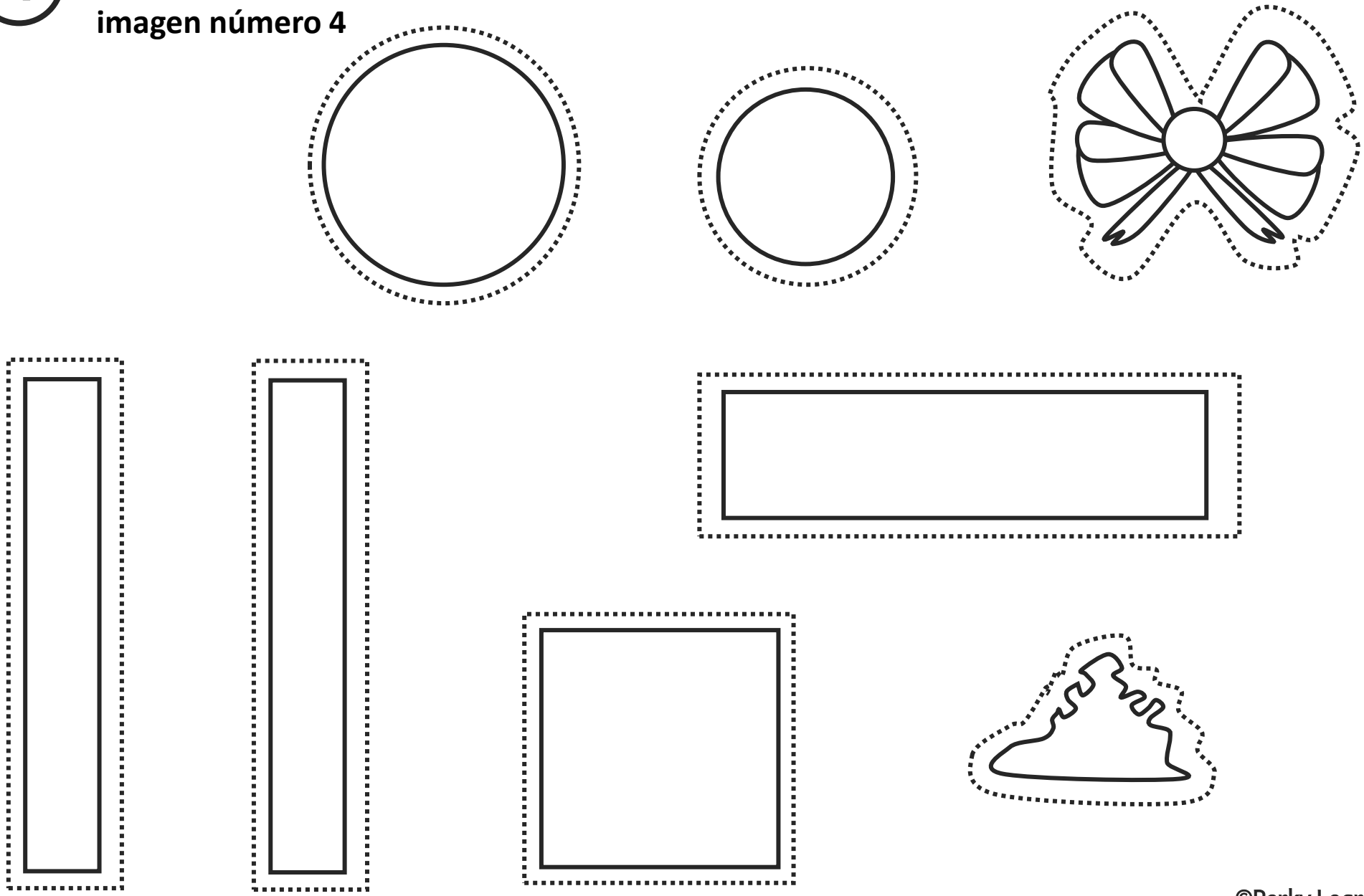

4

Recorta estas figuras y recrea la imagen número 4

©Perky Learning

4 **Recorta estas figuras y recrea la imagen número 4**

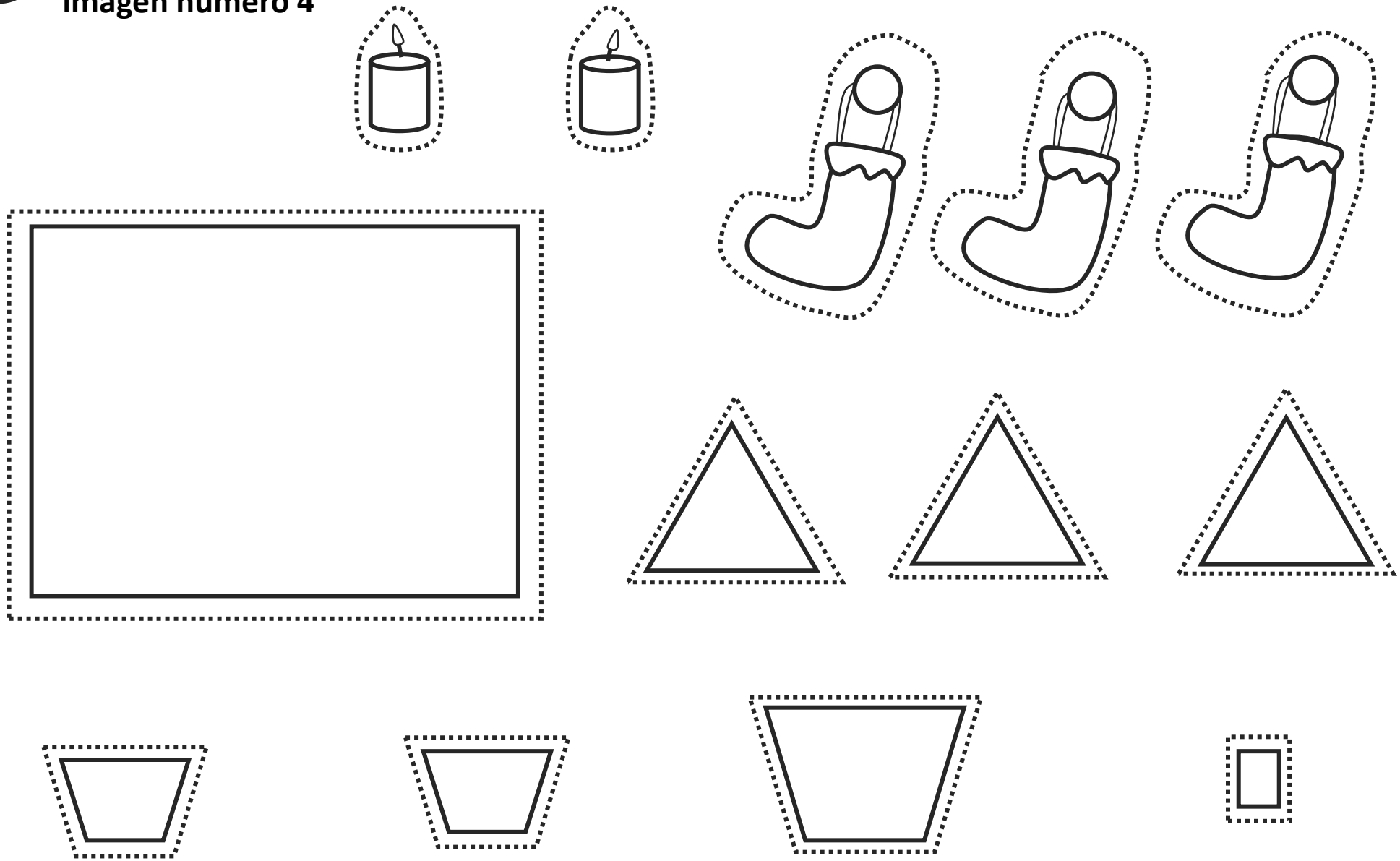

©Perky Learning

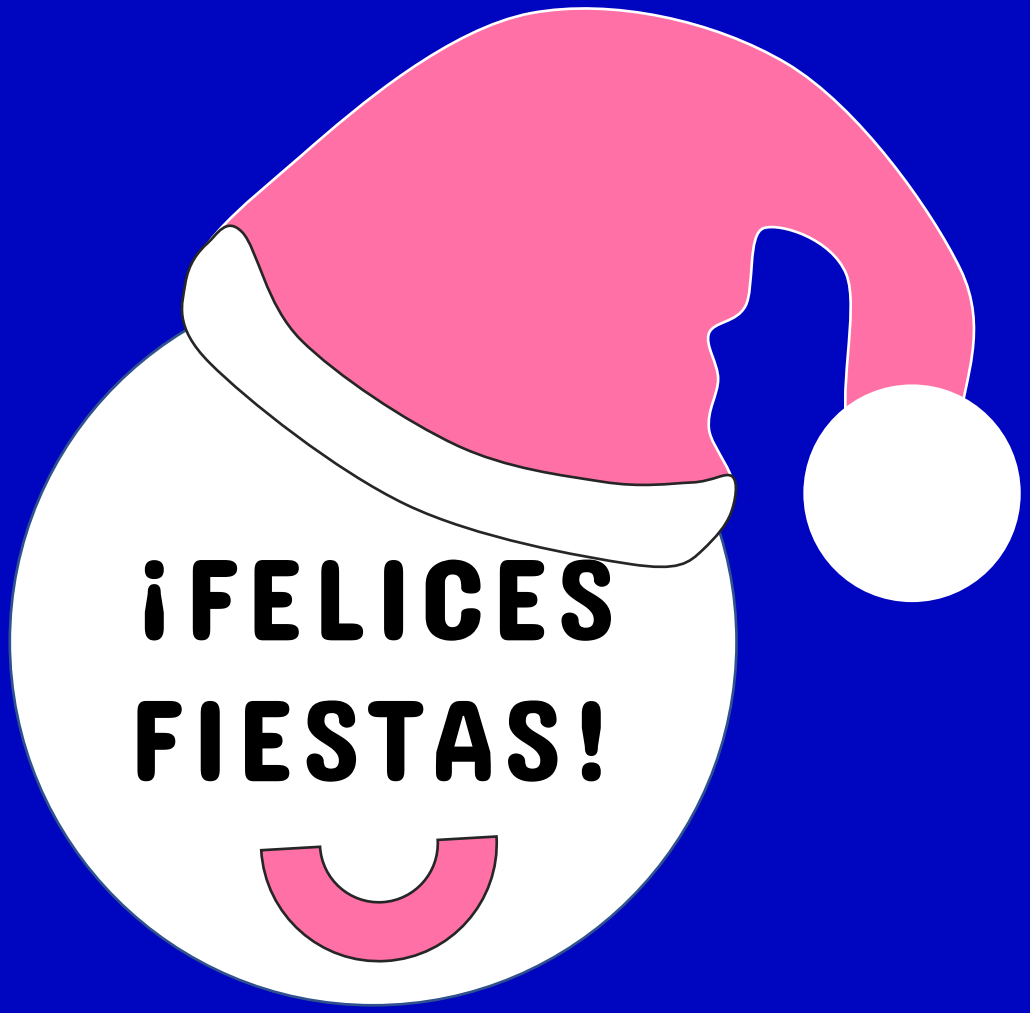

Perky Learning